РЕКОМЕНДАЦИИ ДЛЯ РОДИТЕЛЕЙ СТАРШЕЙ ГРУППЫ ПО ФОРМИРОВАНИЮ ЭЛЕМЕНТАРНЫХ МАТЕМАТИЧЕСКИХ ПРЕДСТАВЛЕНИЙ. ЛЕКСИЧЕСКАЯ ТЕМА: «ДОМАШНИЕ ЖИВОТНЫЕ».

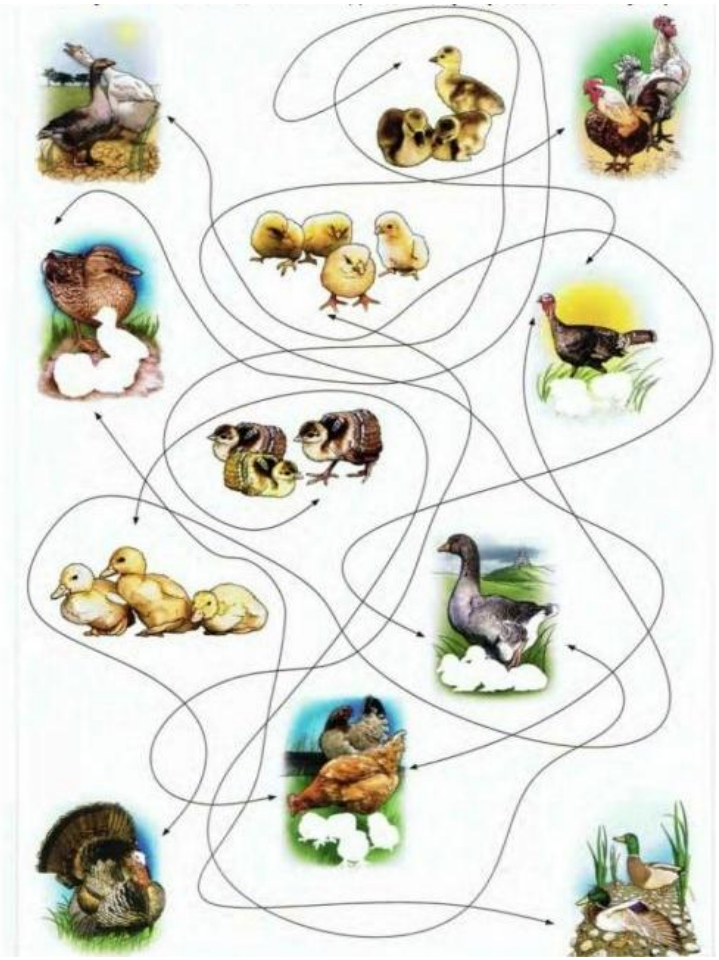

1 ЗАДАНИЕ

Кто живет в одной семье? Догадайся, проверь себя пройдя по лабиринту.

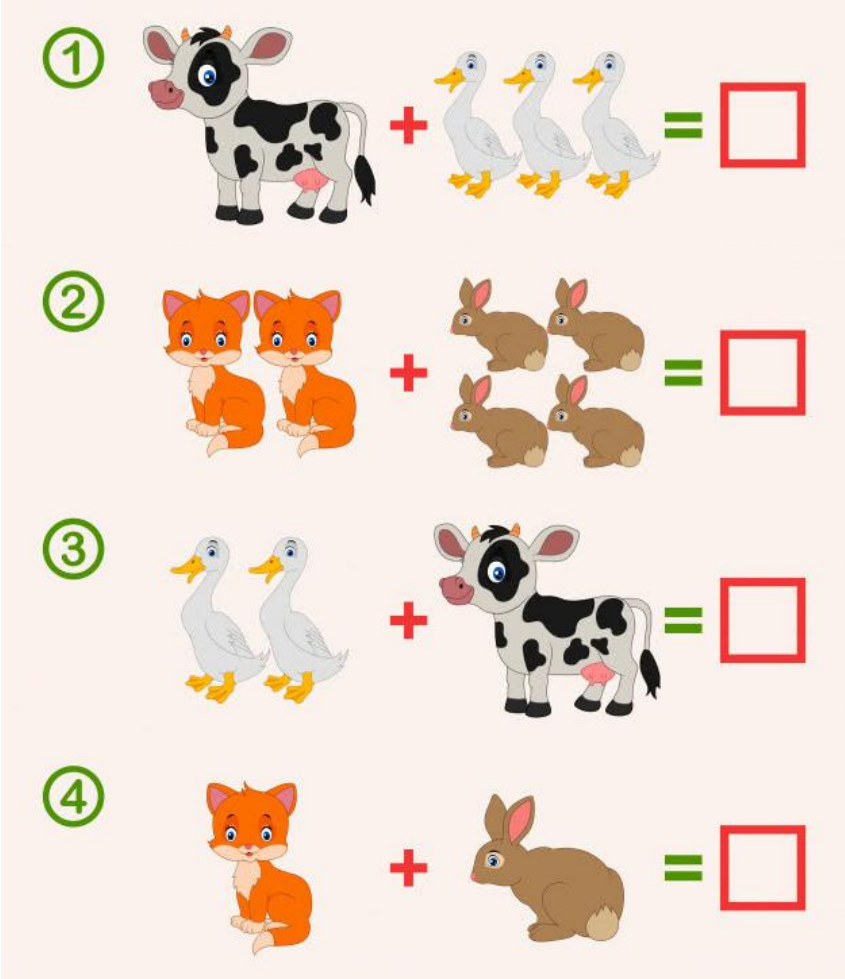

2 ЗАДАНИЕ

Сосчитай животных.

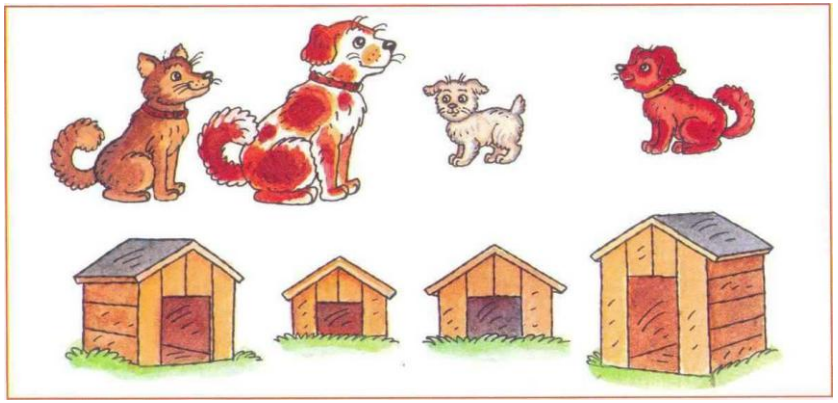

2 ЗАДАНИЕ

Определи размер. Соедини собаку с той будкой, которая подходит ей по размеру.

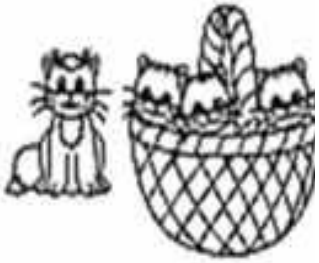

4 ЗАДАНИЕ

Реши задачи в стихах. Запиши их решения.

Три пушистых кошечки
Улеглись в лукошечко.
Тут одна к ним прибежала
Сколько вместе кошек стало?

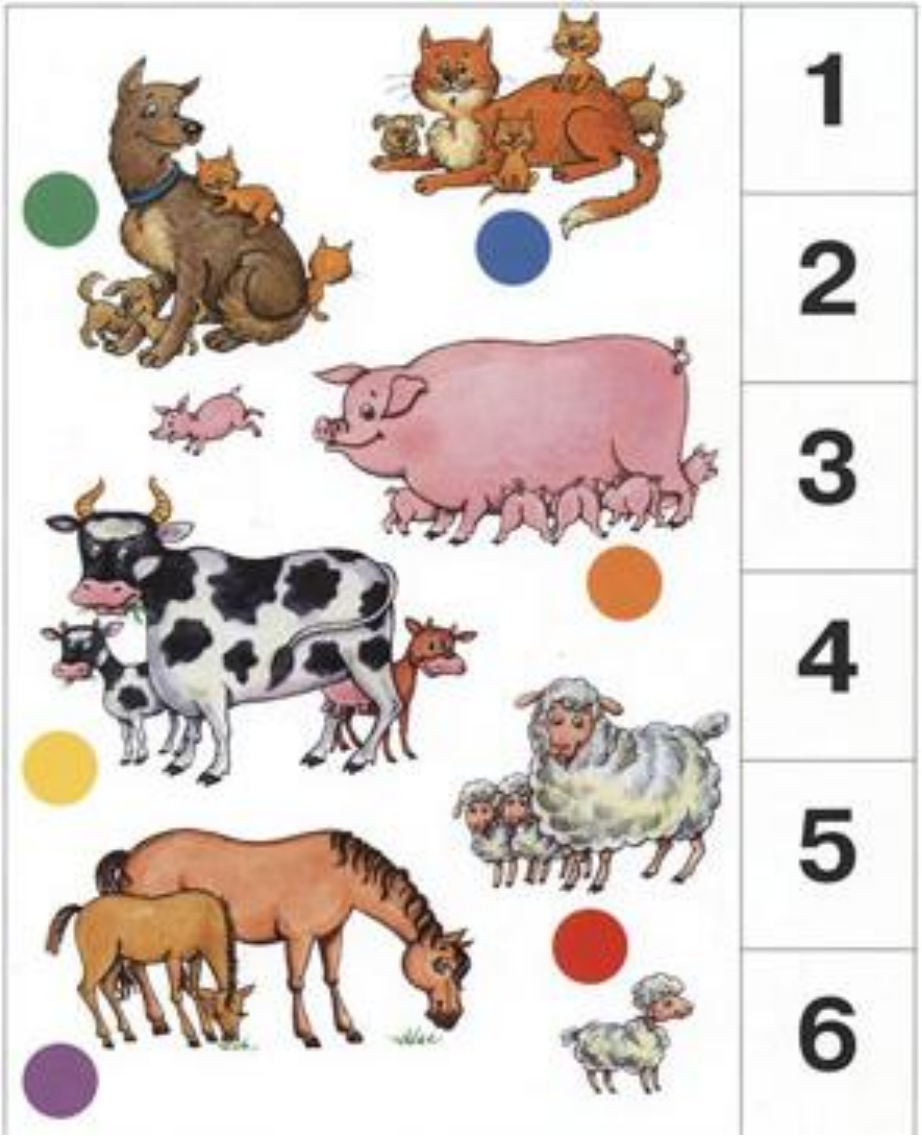

5 ЗАДАНИЕ

У кого сколько детенышей. Соедини животное с цифрой.

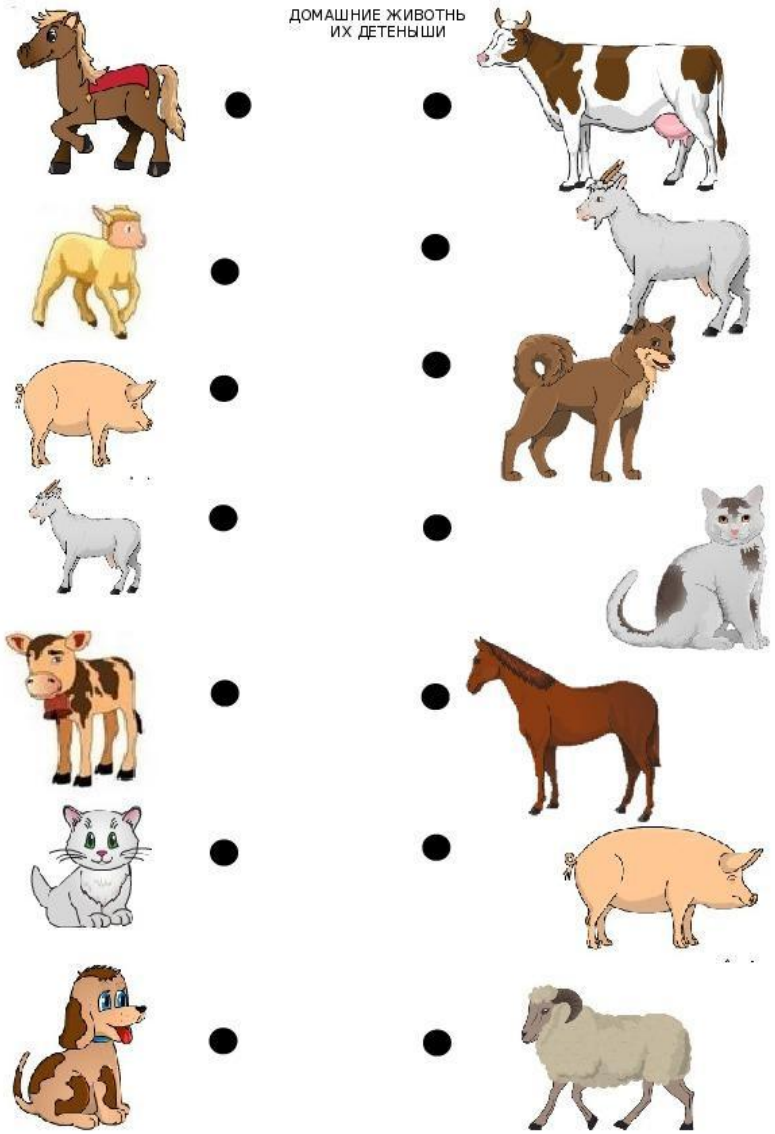

6 ЗАДАНИЕ

Соедини животного с его детенышем.

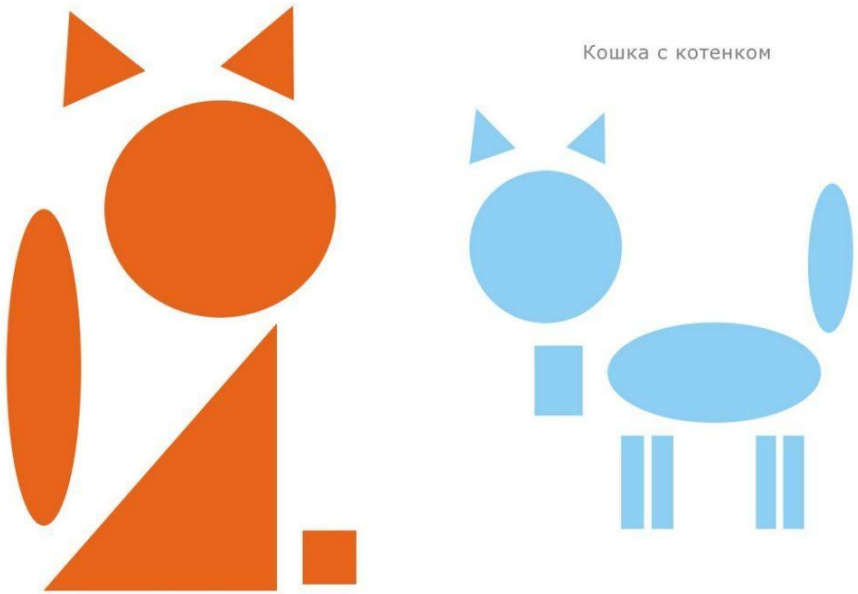

7 ЗАДАНИЕ

Выложи из геометрических фигур кошку с котенком.